Maths Période 4
Suites numériques

1 Ecris les nombres du plus petit au plus grand.

9 5 3 1

8 4 9 2

2

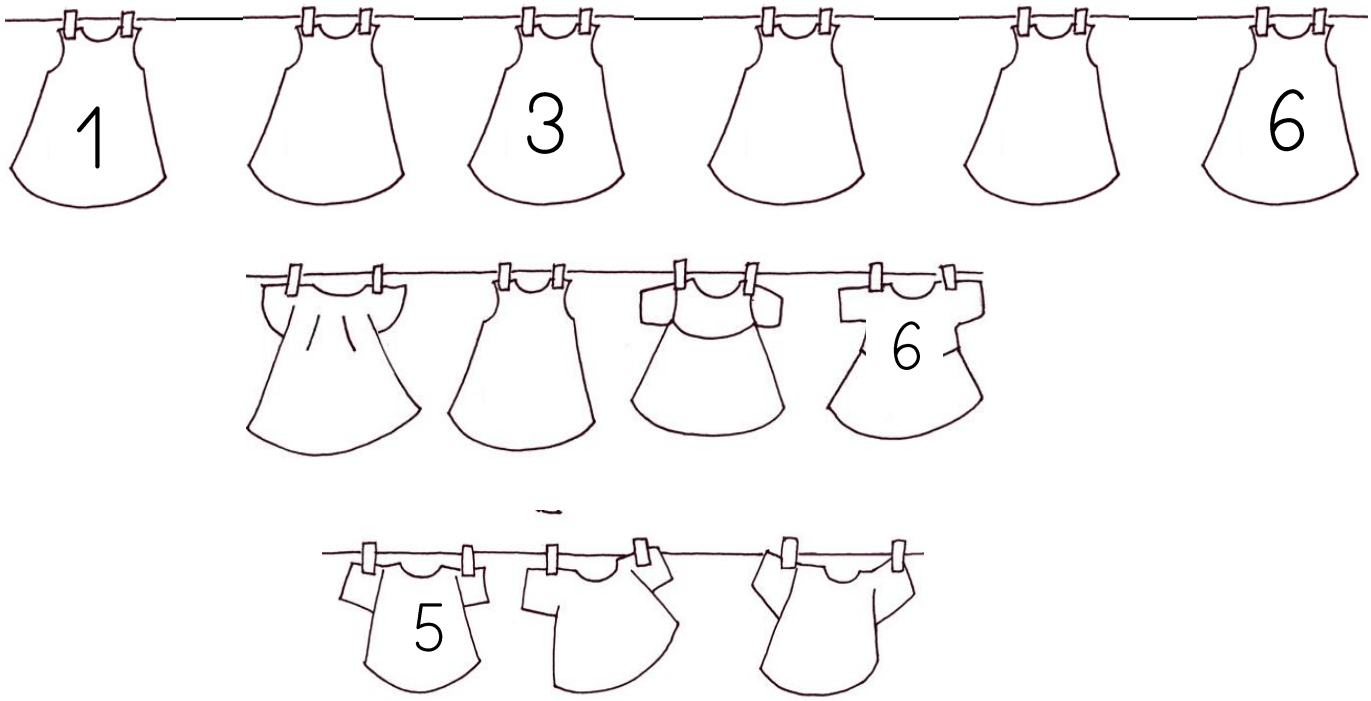

Complète les vêtements sur les cordes à linge.

3 Colorie le nombre d'objets demandé.

8	
5	
7	

http://maitresseautableau.eklablog.com/